Cogito

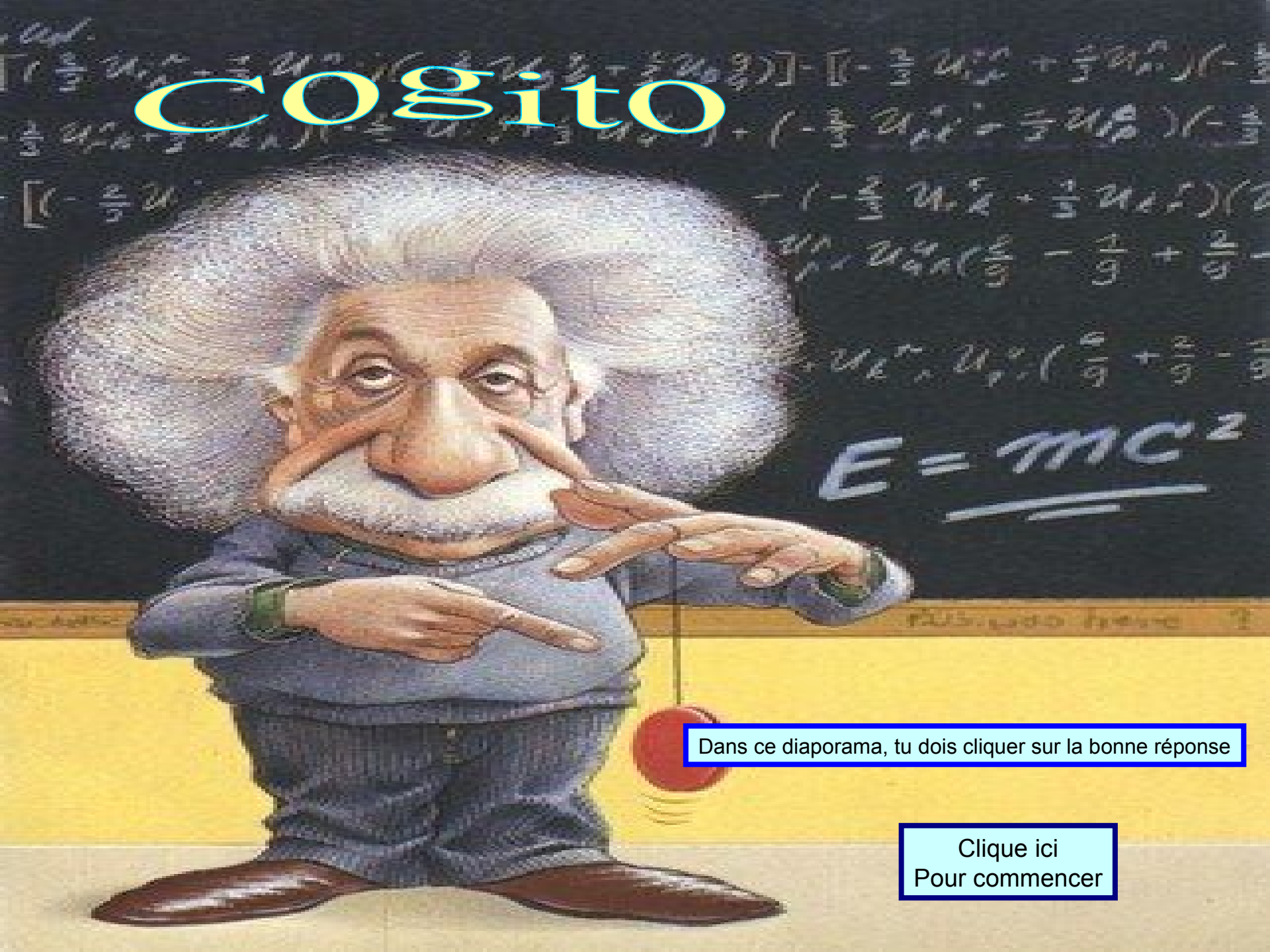

Dans ce diaporama, tu dois cliquer sur la bonne réponse

Clique ici
Pour commencer

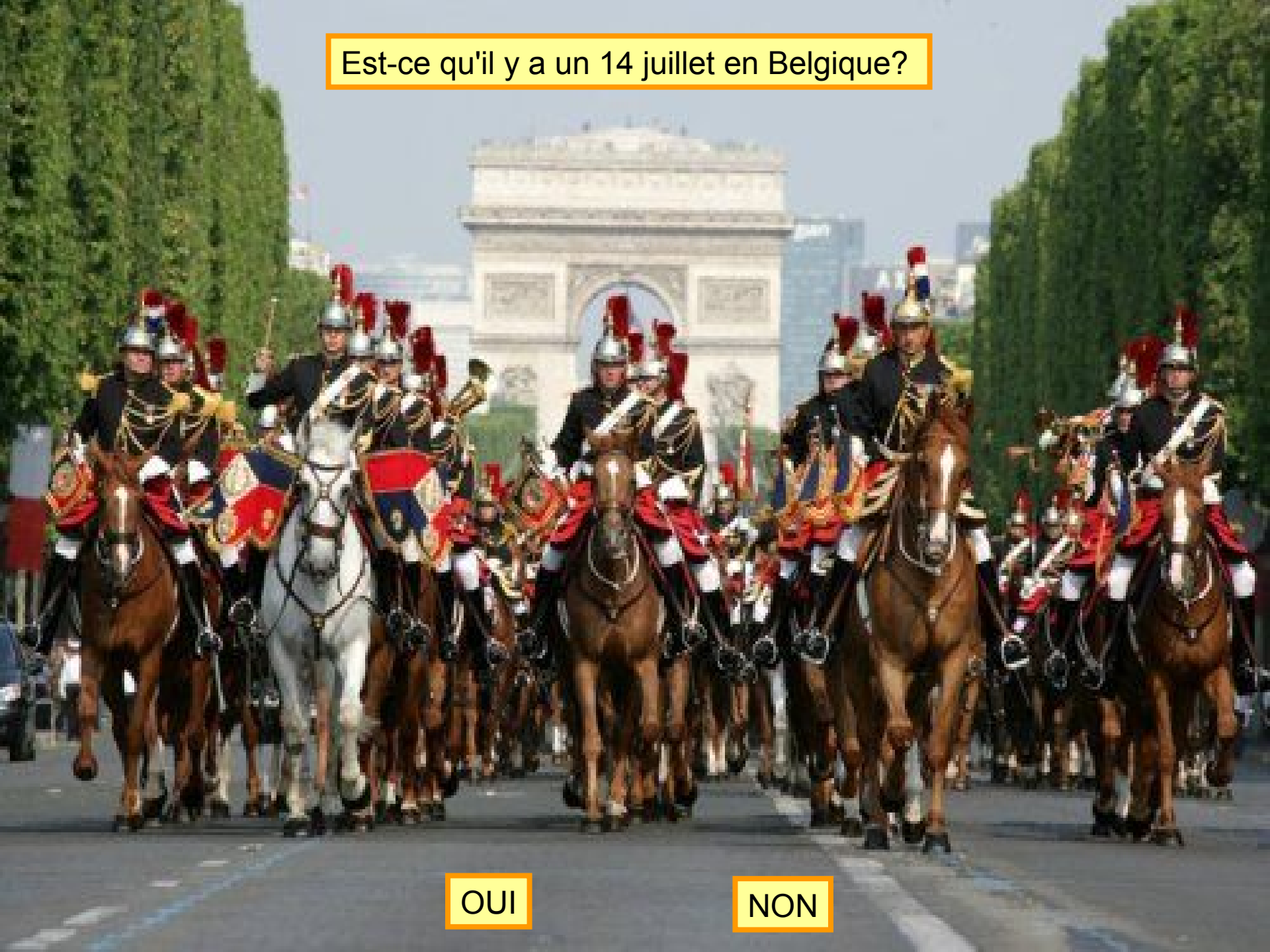
Est-ce qu'il y a un 14 juillet en Belgique?
OUI
NON

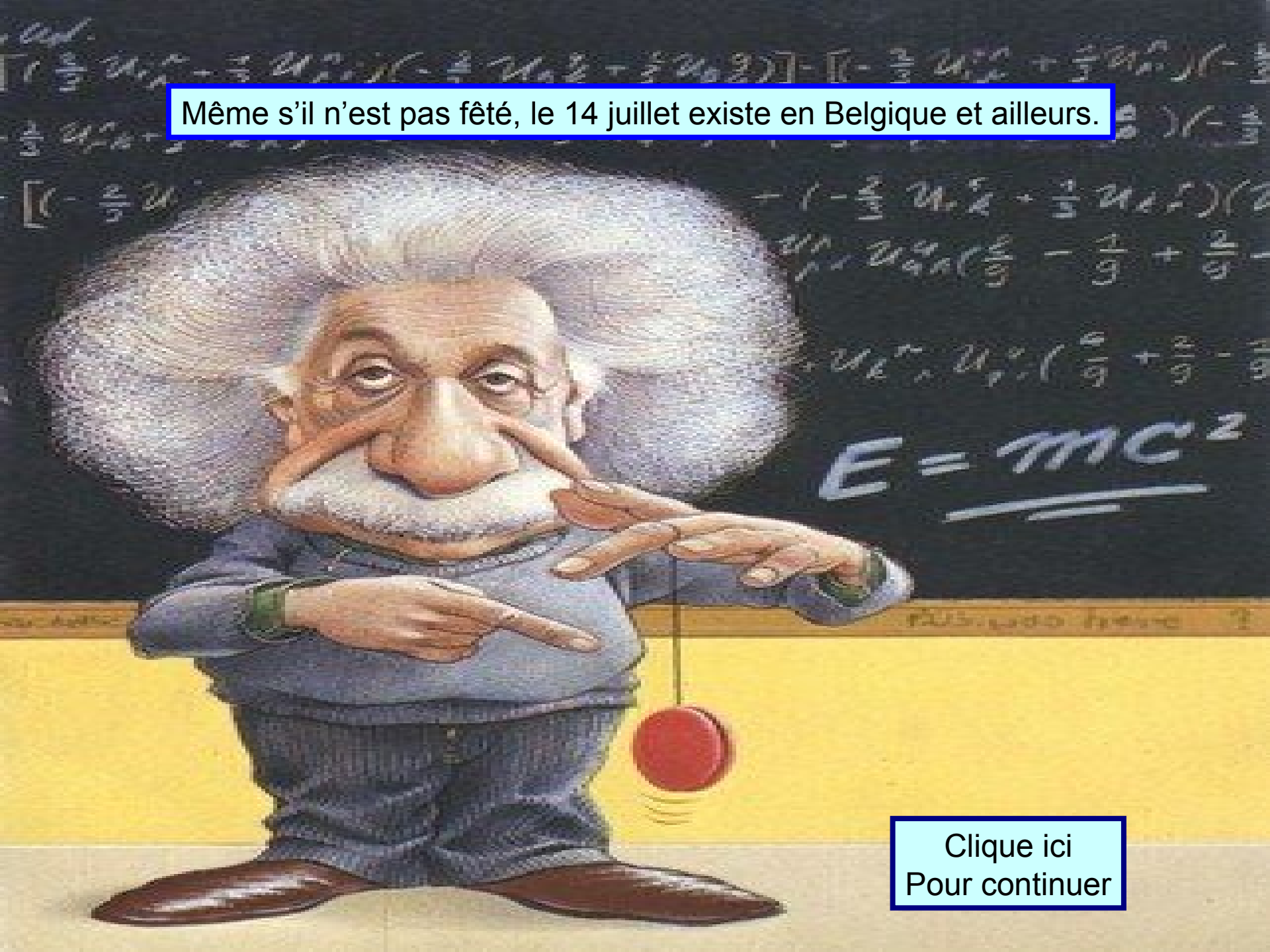
Même s'il n'est pas fêté, le 14 juillet existe en Belgique et ailleurs.
E = mc²
Clique ici
Pour continuer

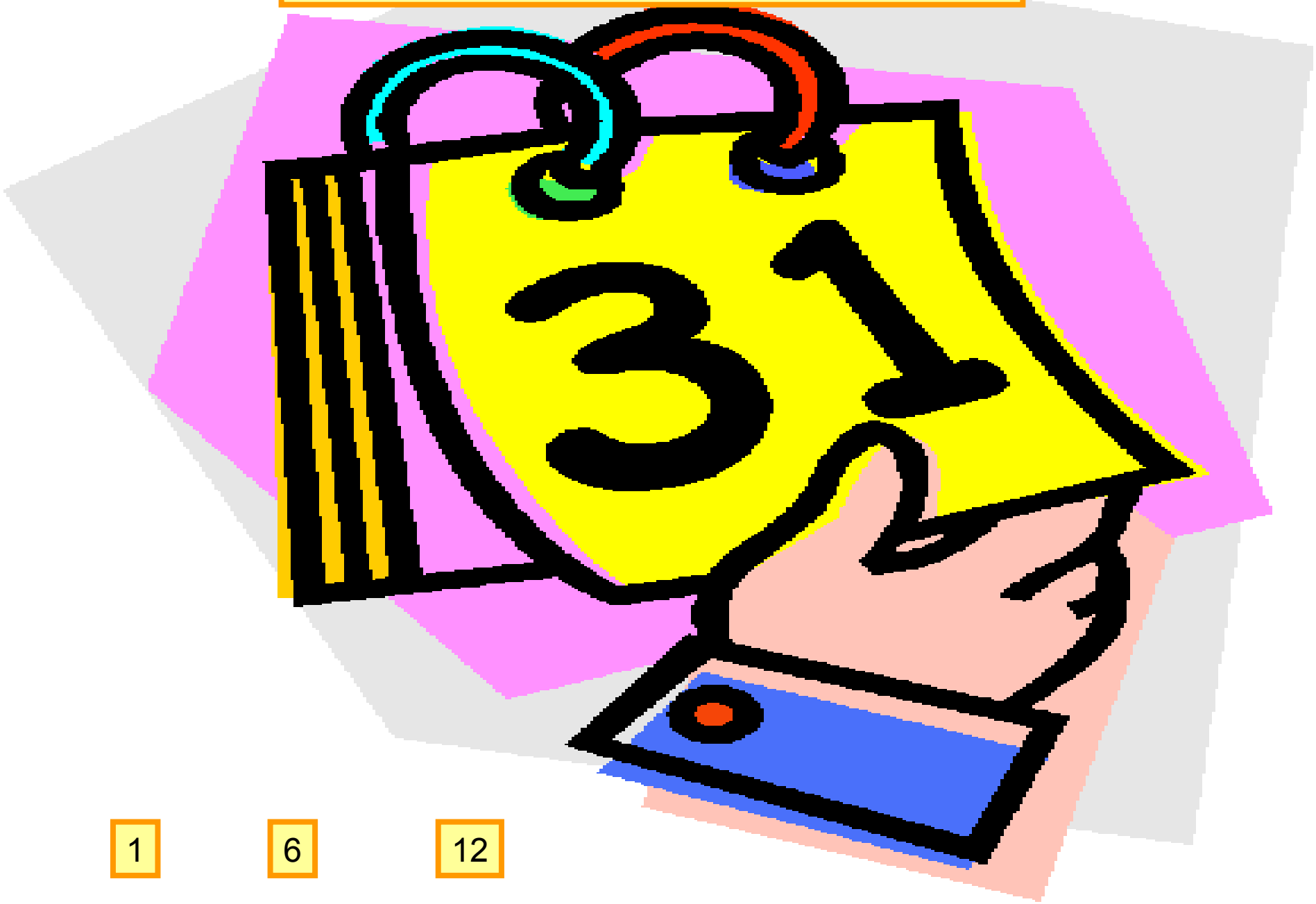

Certains mois ont 31 jours, combien en ont 28 ?

1

6

12

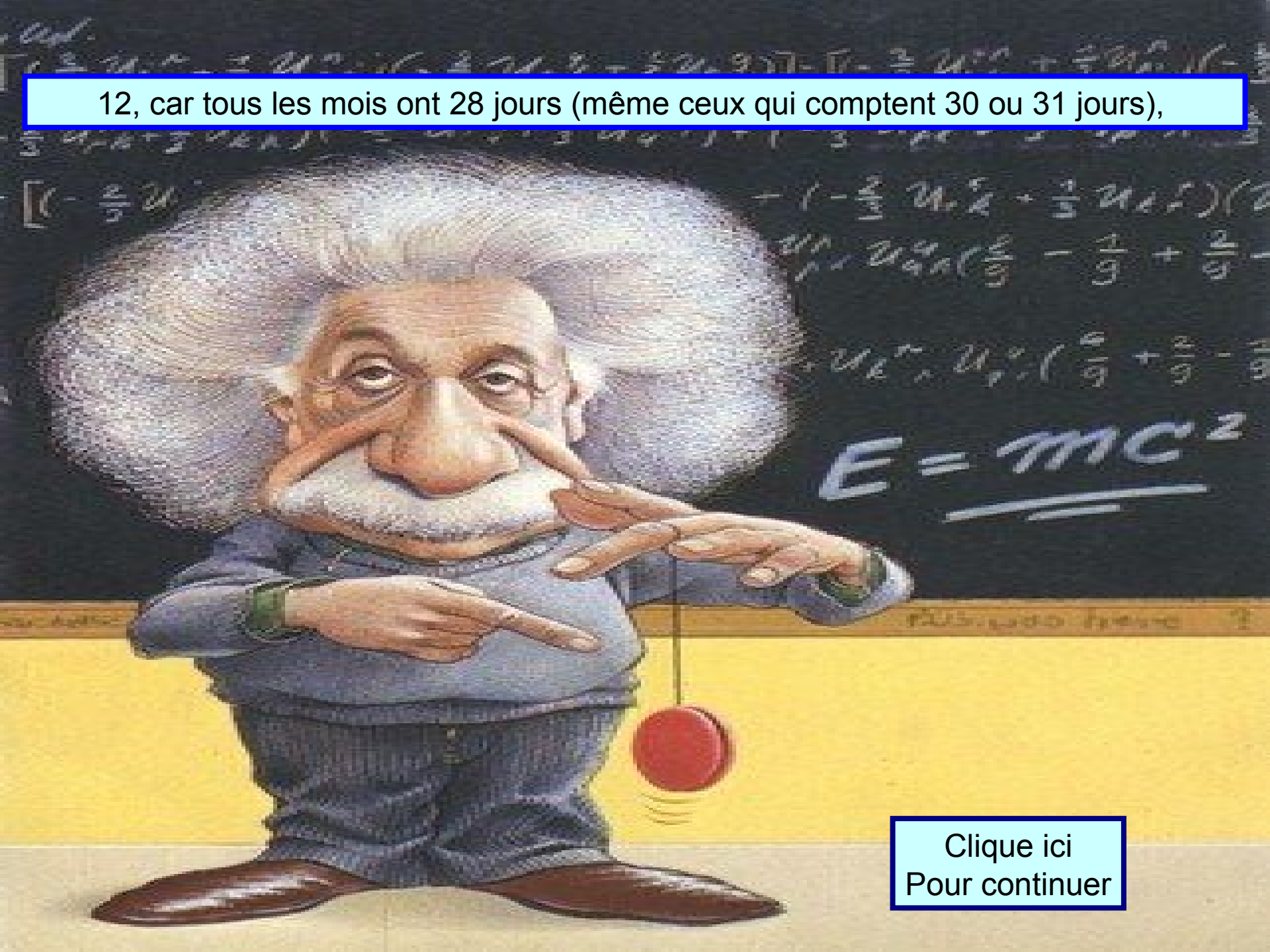

12, car tous les mois ont 28 jours (même ceux qui comptent 30 ou 31 jours),

Clique ici
Pour continuer

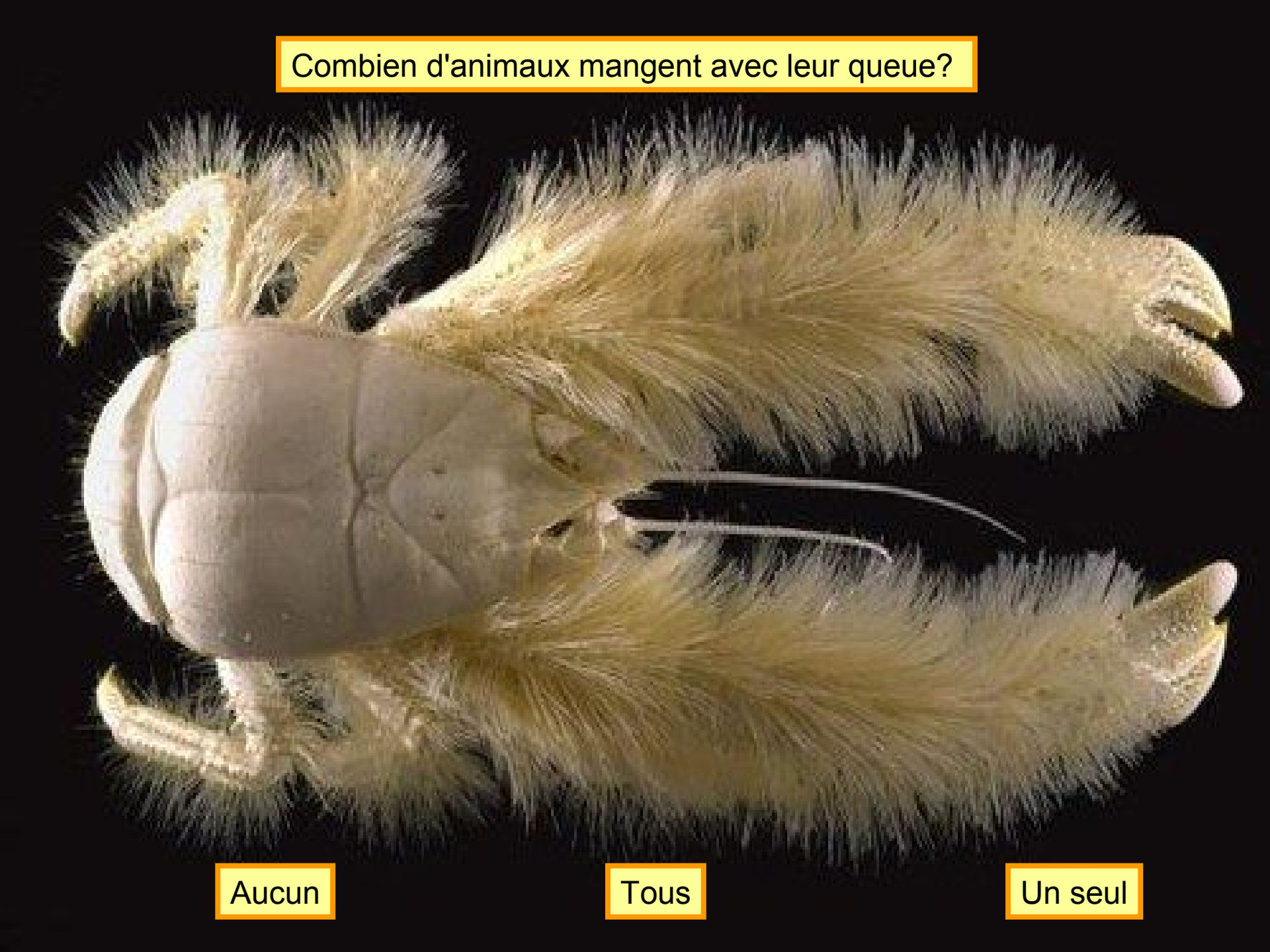

Combien d'animaux mangent avec leur queue?

Aucun

Tous

Un seul

Tous, car aucun animal n’enlève sa queue quand il mange.

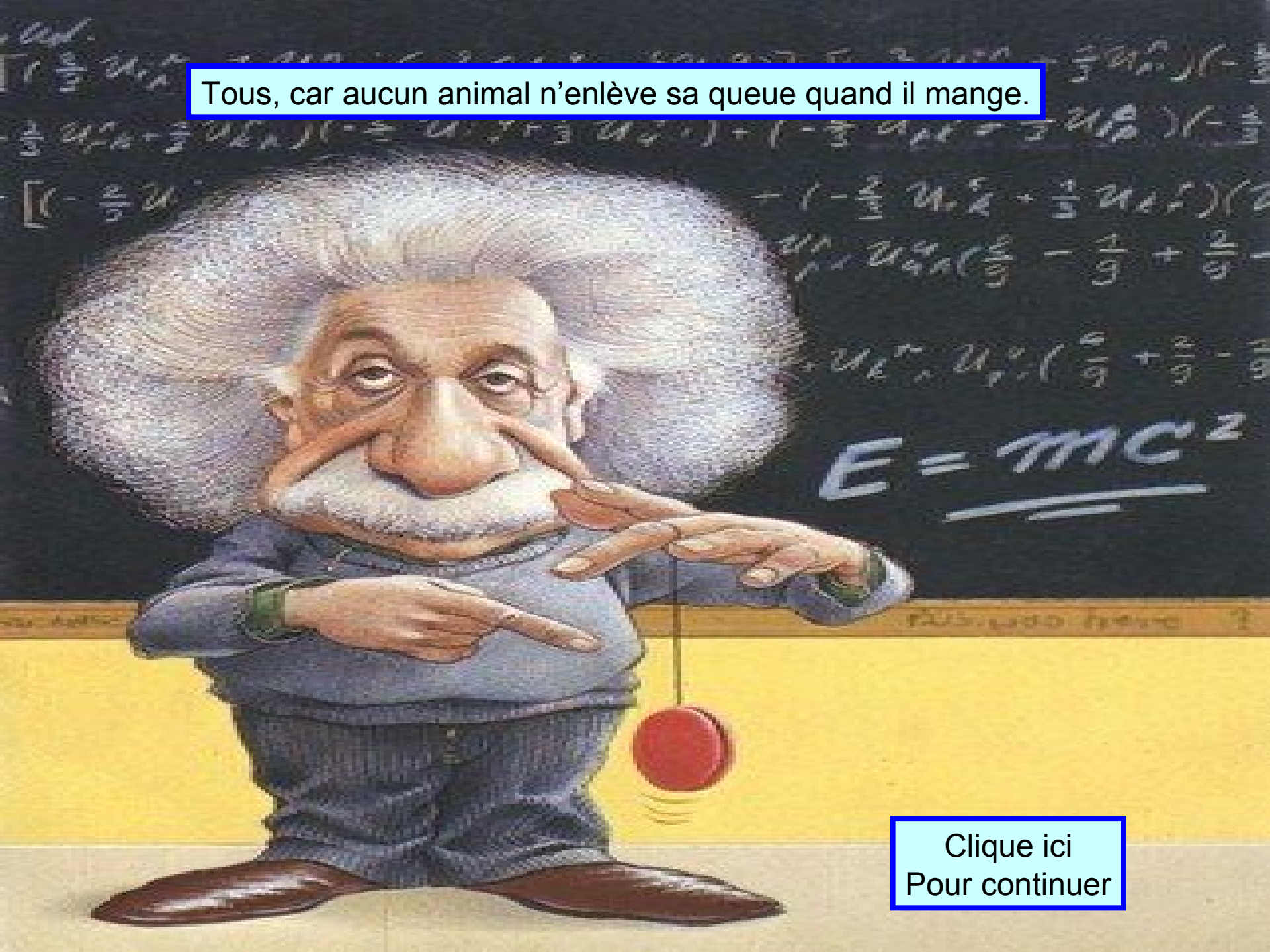

Clique ici
Pour continuer

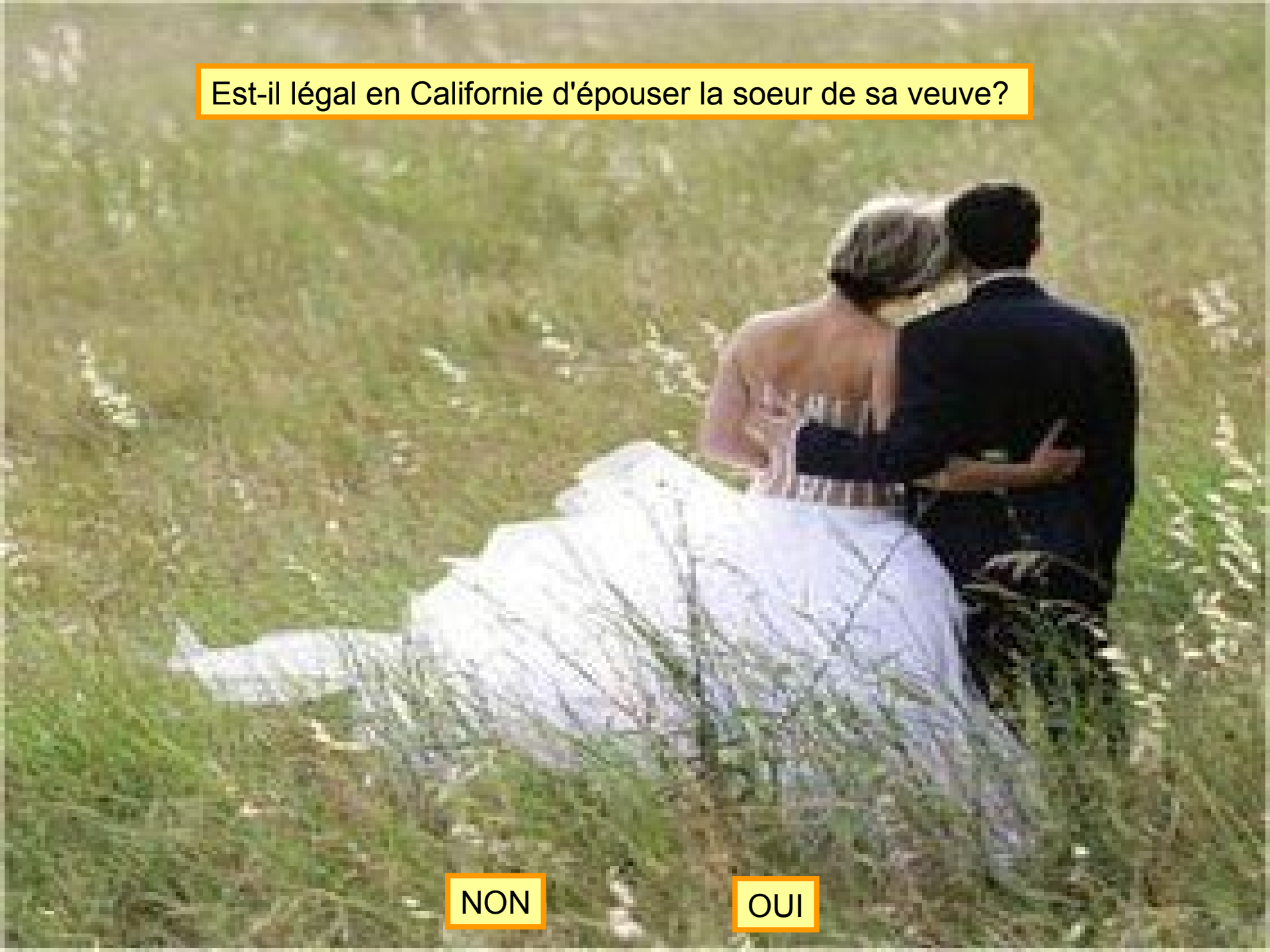
Est-il légal en Californie d'épouser la soeur de sa veuve?
NON
OUI

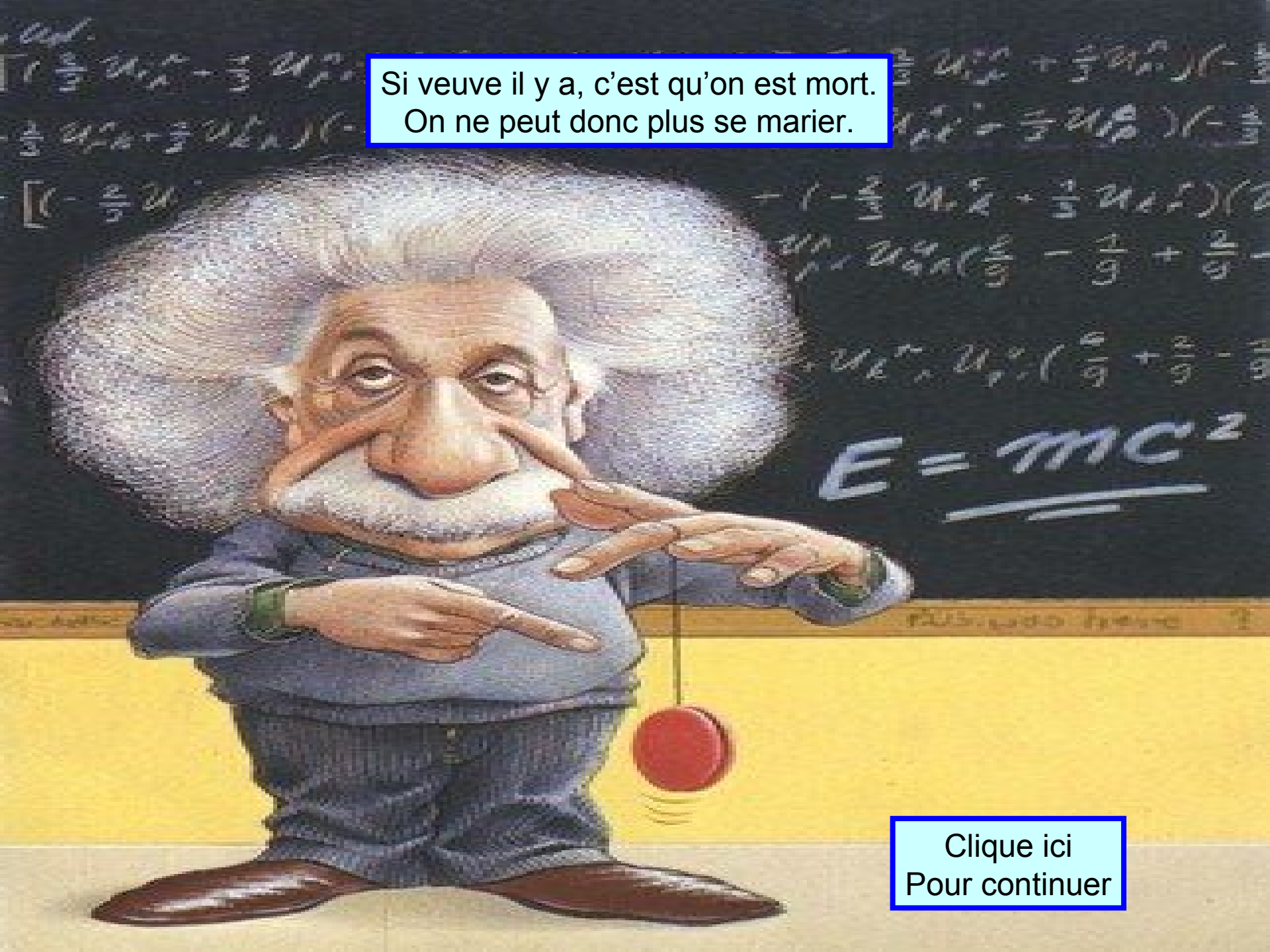
Si veuve il y a, c'est qu'on est mort.
On ne peut donc plus se marier.
E = mc²
Clique ici
Pour continuer

$19 \times 5 = 95 \times 10 = \boxed{950}$

Diviser 30 par 1/2 et ajouter 10. Combien cela fait-il?

$24 \times 10 = 240 - 24 = 216$

J'ai fais $12 \times 100 = 1200 - 12 \times 1 = 919.$

$30 \times 10 = 300 + 30 = \boxed{330}$

70

40

25

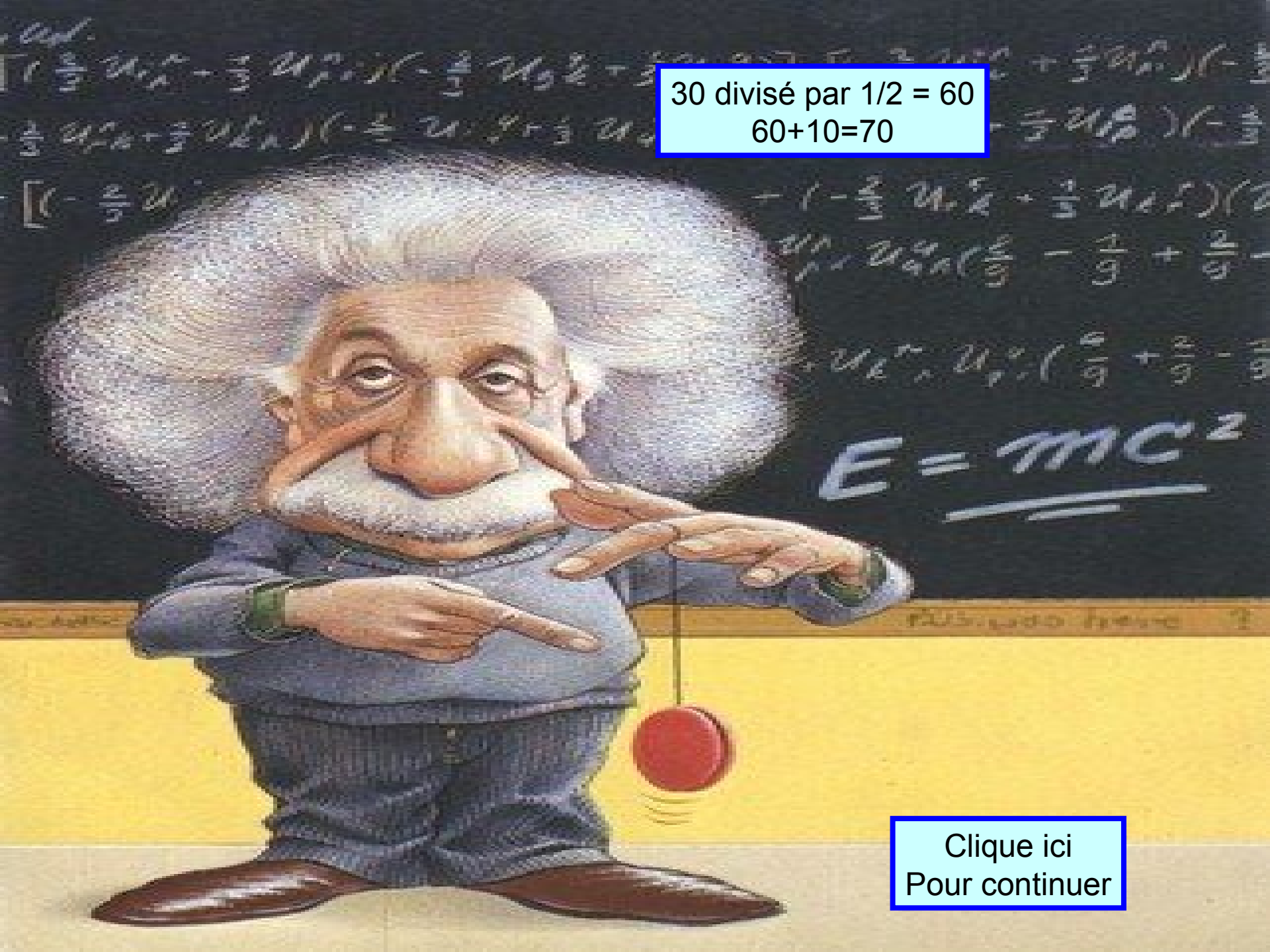
30 divisé par 1/2 = 60
60+10=70
E = mc²
Clique ici
Pour continuer

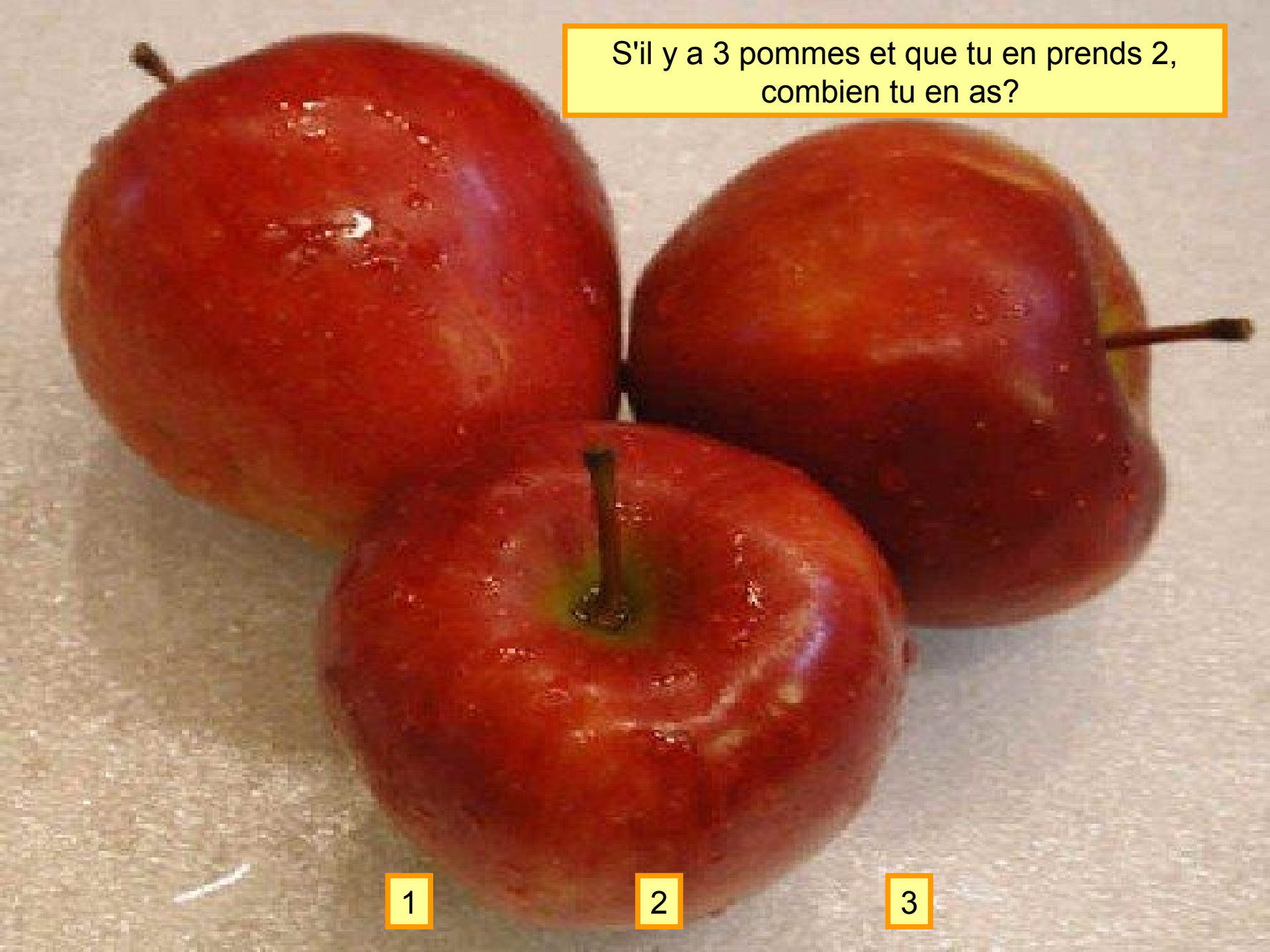
S'il y a 3 pommes et que tu en prends 2, combien tu en as?
1
2
3

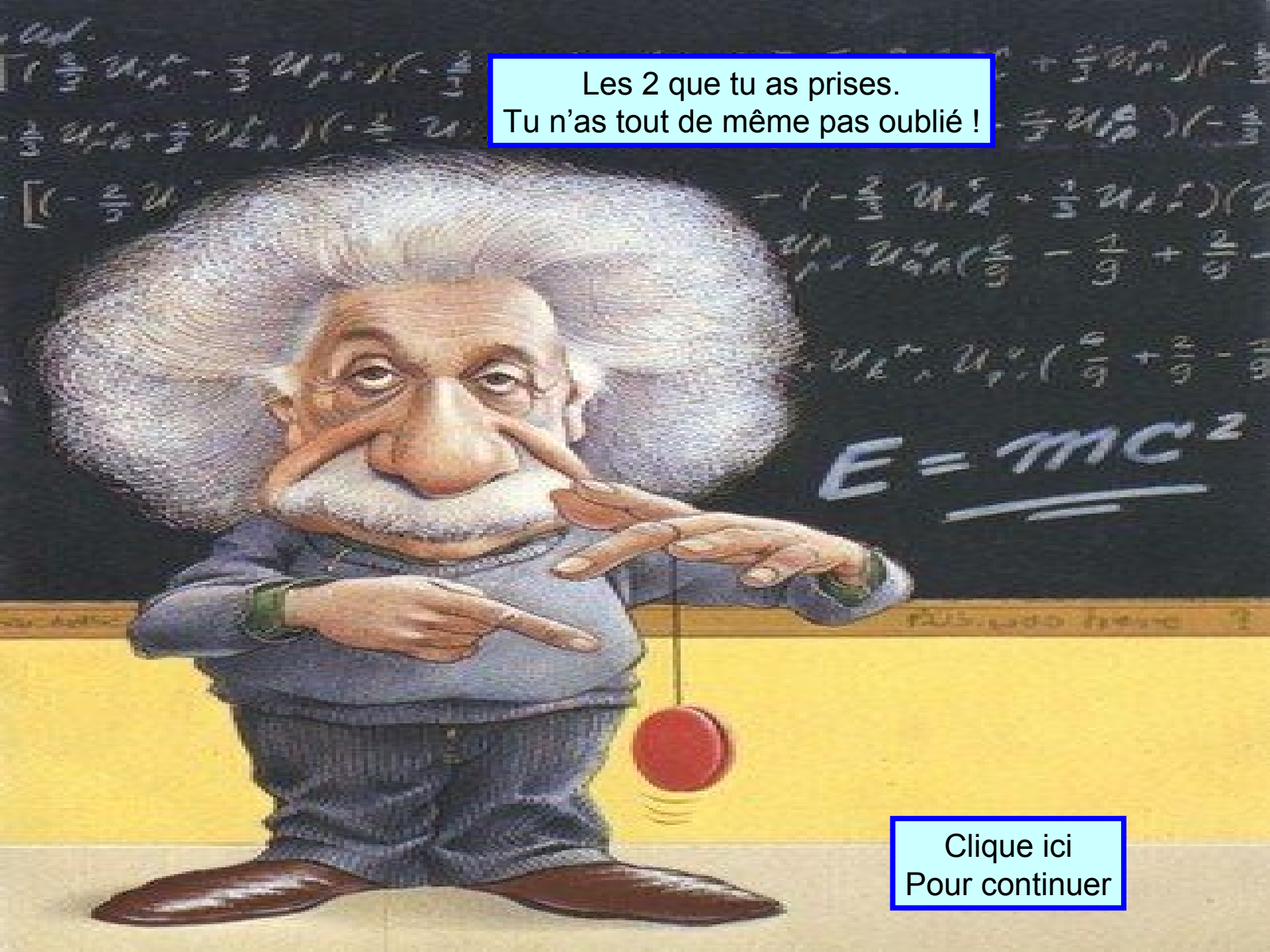

Les 2 que tu as prises.
Tu n’as tout de même pas oublié !

Clique ici
Pour continuer

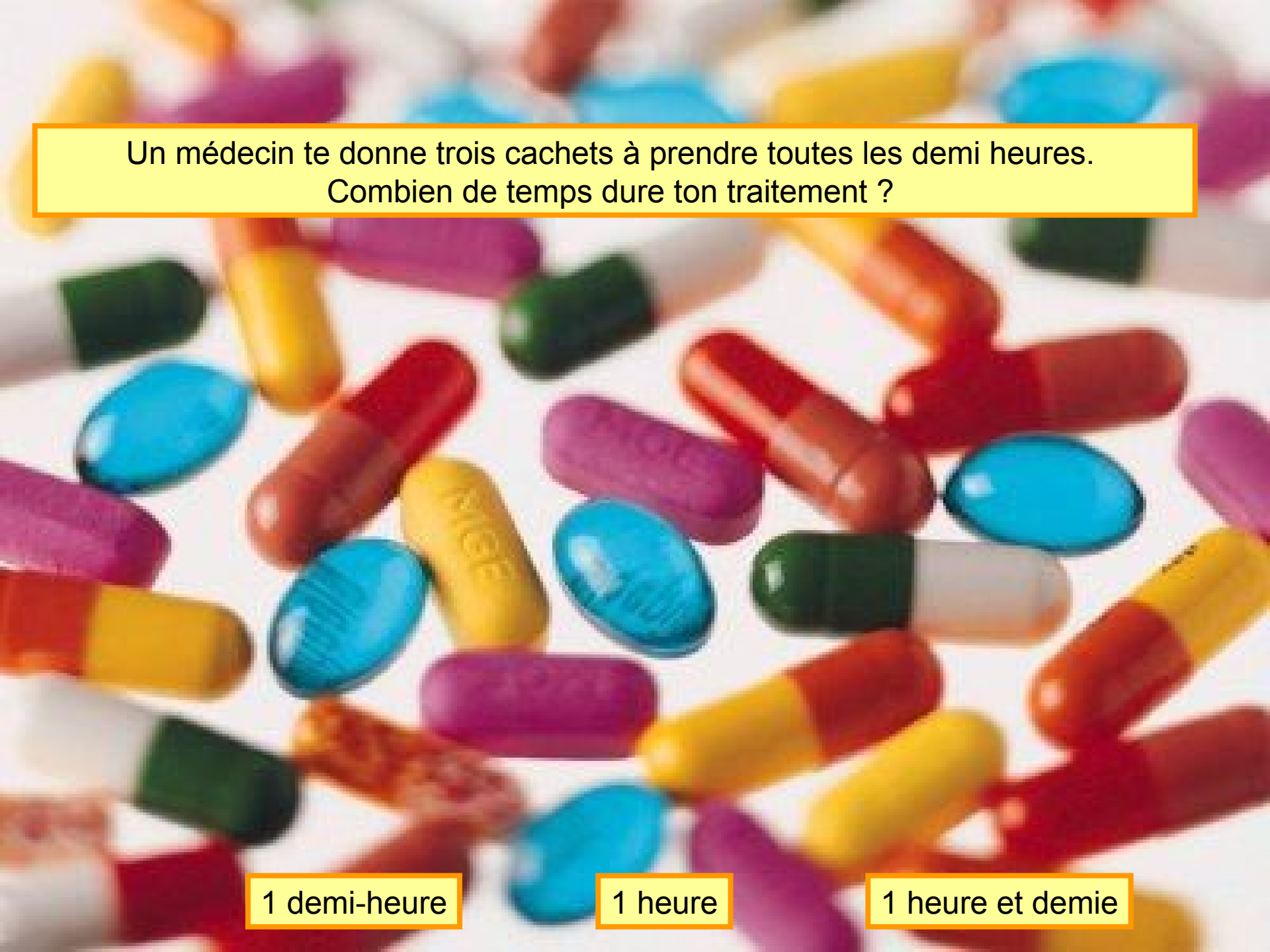

Un médecin te donne trois cachets à prendre toutes les demi heures.
Combien de temps dure ton traitement ?

1 demi-heure

1 heure

1 heure et demie

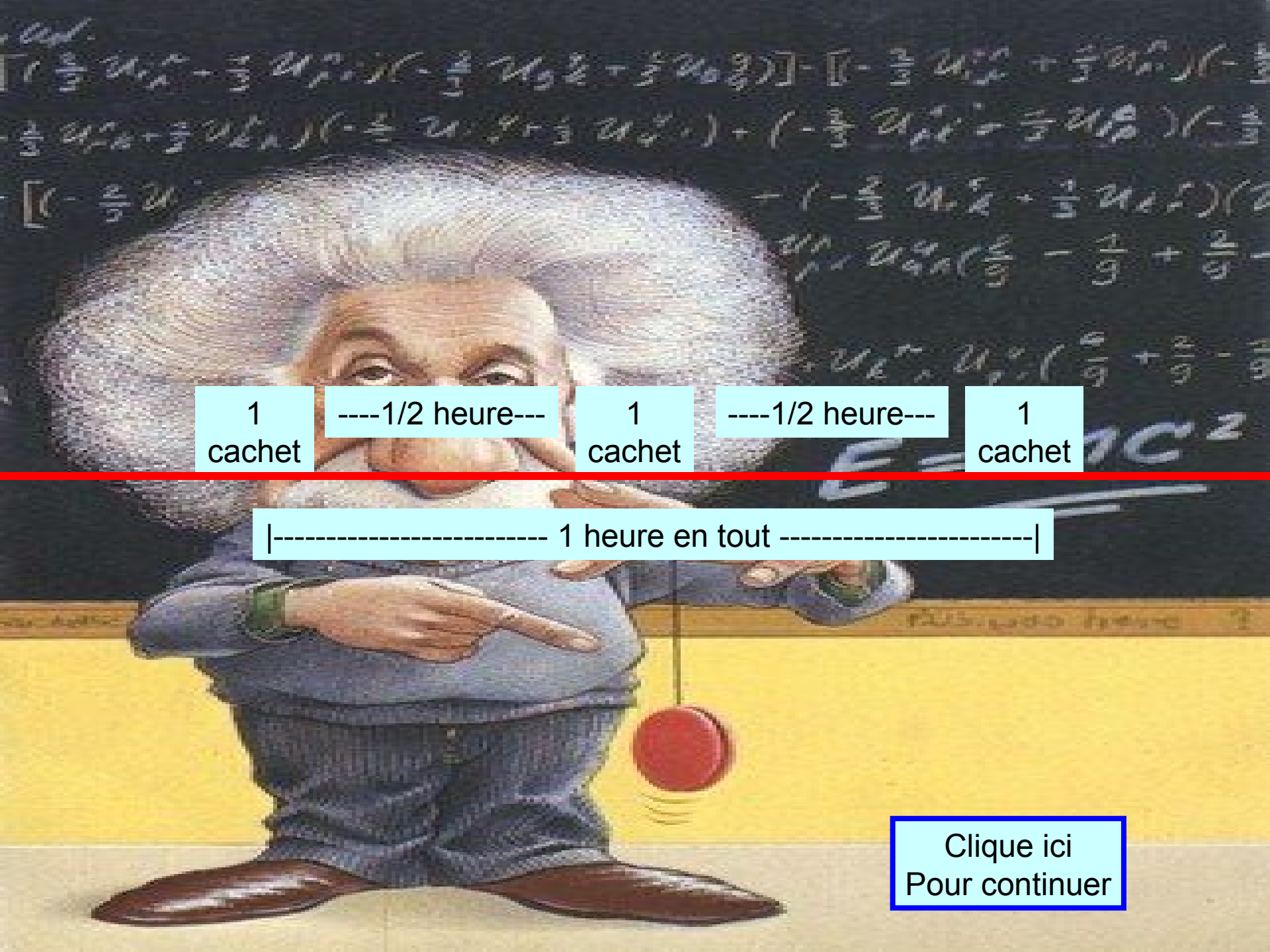
1 cachet
----1/2 heure---
1 cachet
----1/2 heure---
1 cachet
|---------- 1 heure en tout ----------|
Clique ici
Pour continuer

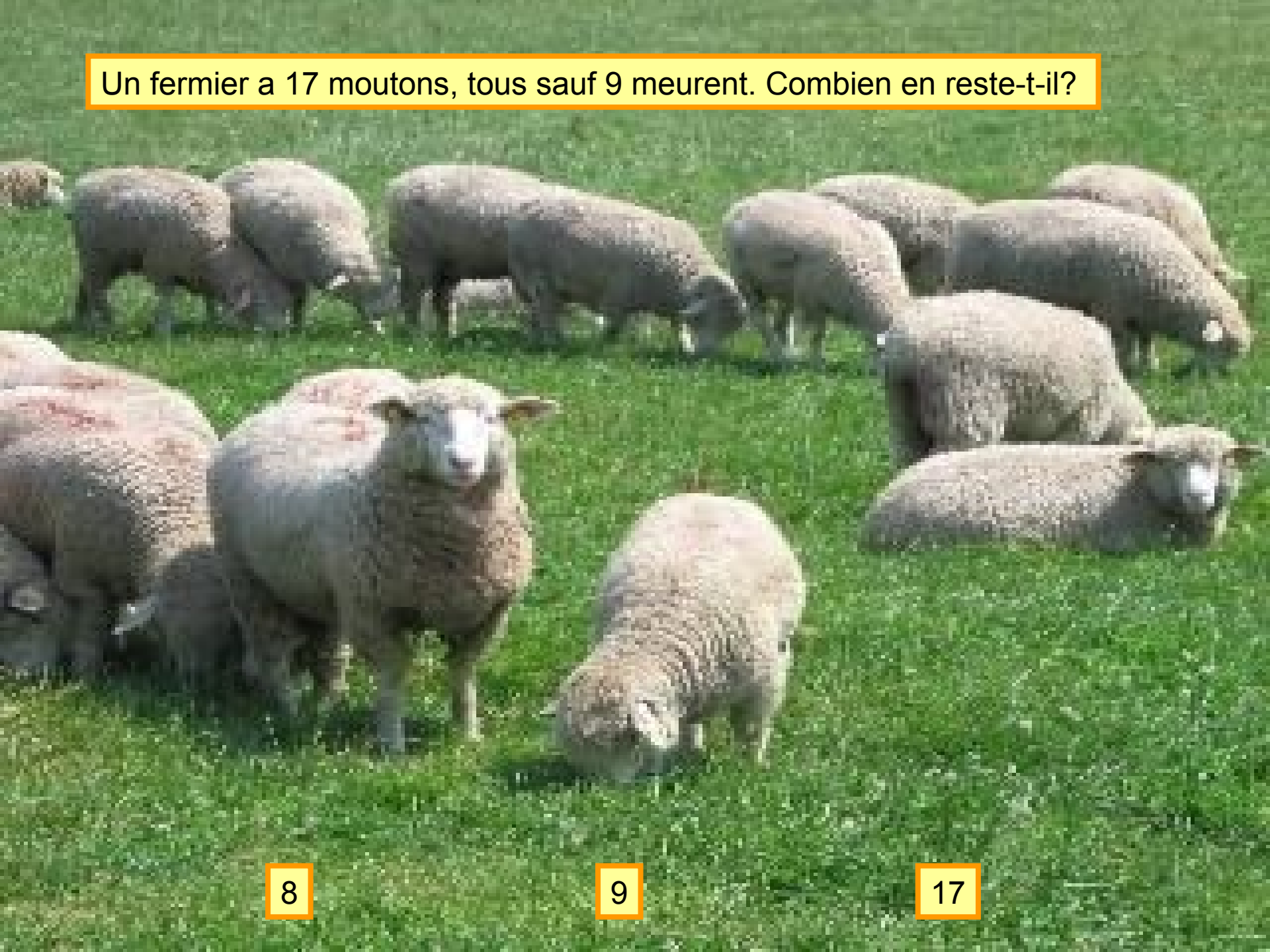
Un fermier a 17 moutons, tous sauf 9 meurent. Combien en reste-t-il?
8
9
17

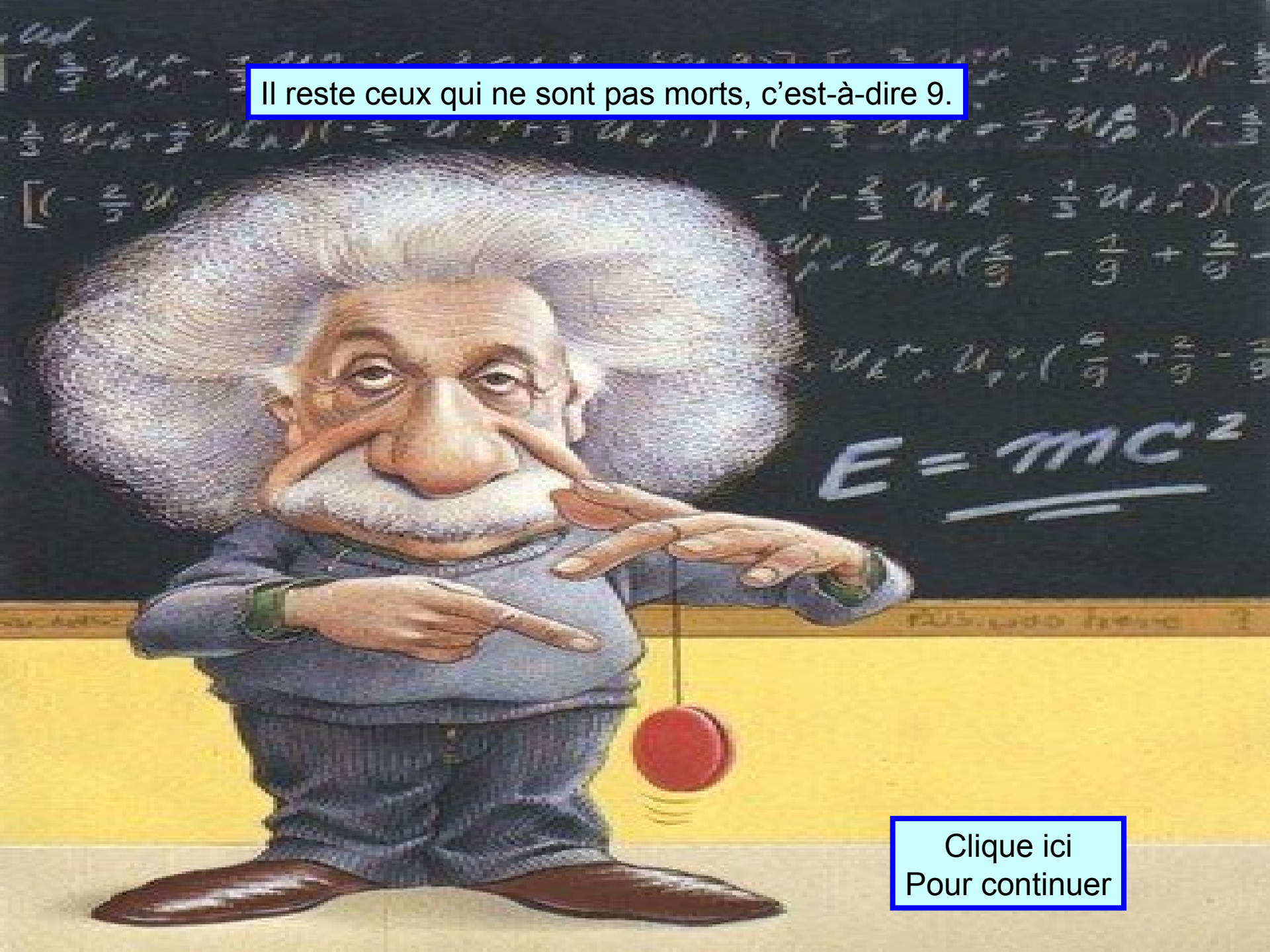

Il reste ceux qui ne sont pas morts, c’est-à-dire 9.

Clique ici
Pour continuer

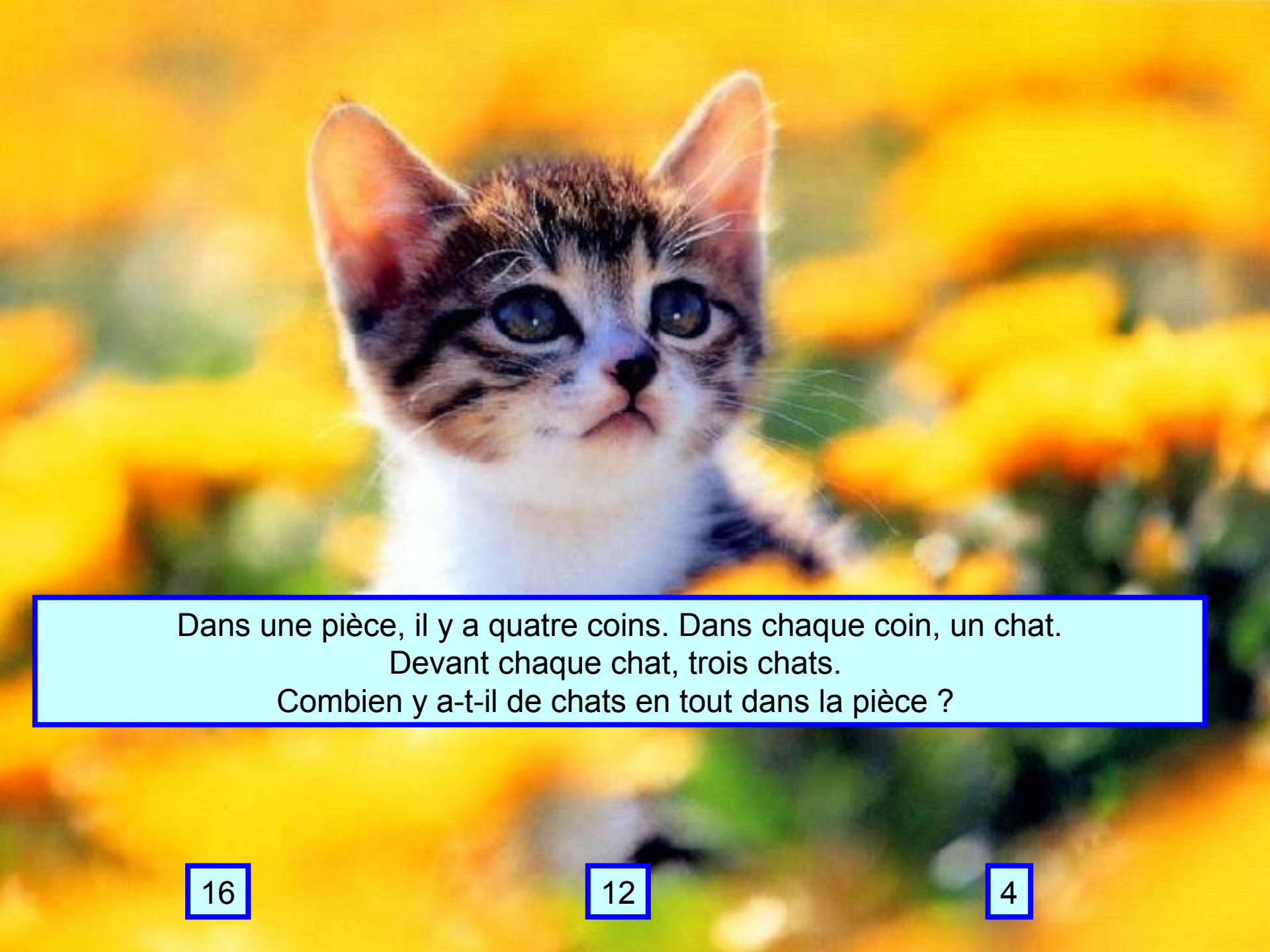

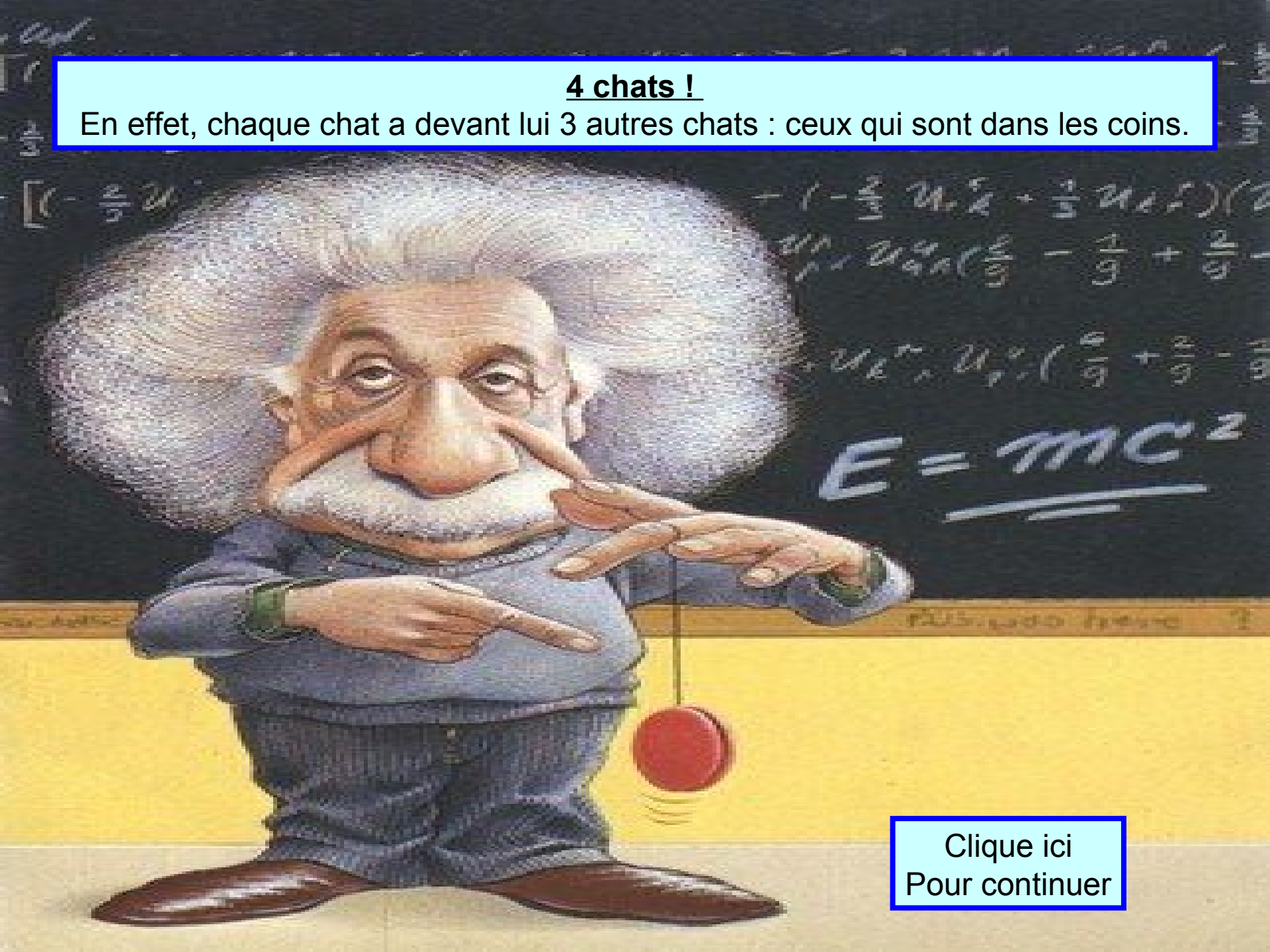

Dans une pièce, il y a quatre coins. Dans chaque coin, un chat.
Devant chaque chat, trois chats.
Combien y a-t-il de chats en tout dans la pièce ?

16

12

4

4 chats !

En effet, chaque chat a devant lui 3 autres chats : ceux qui sont dans les coins.

Clique ici
Pour continuer

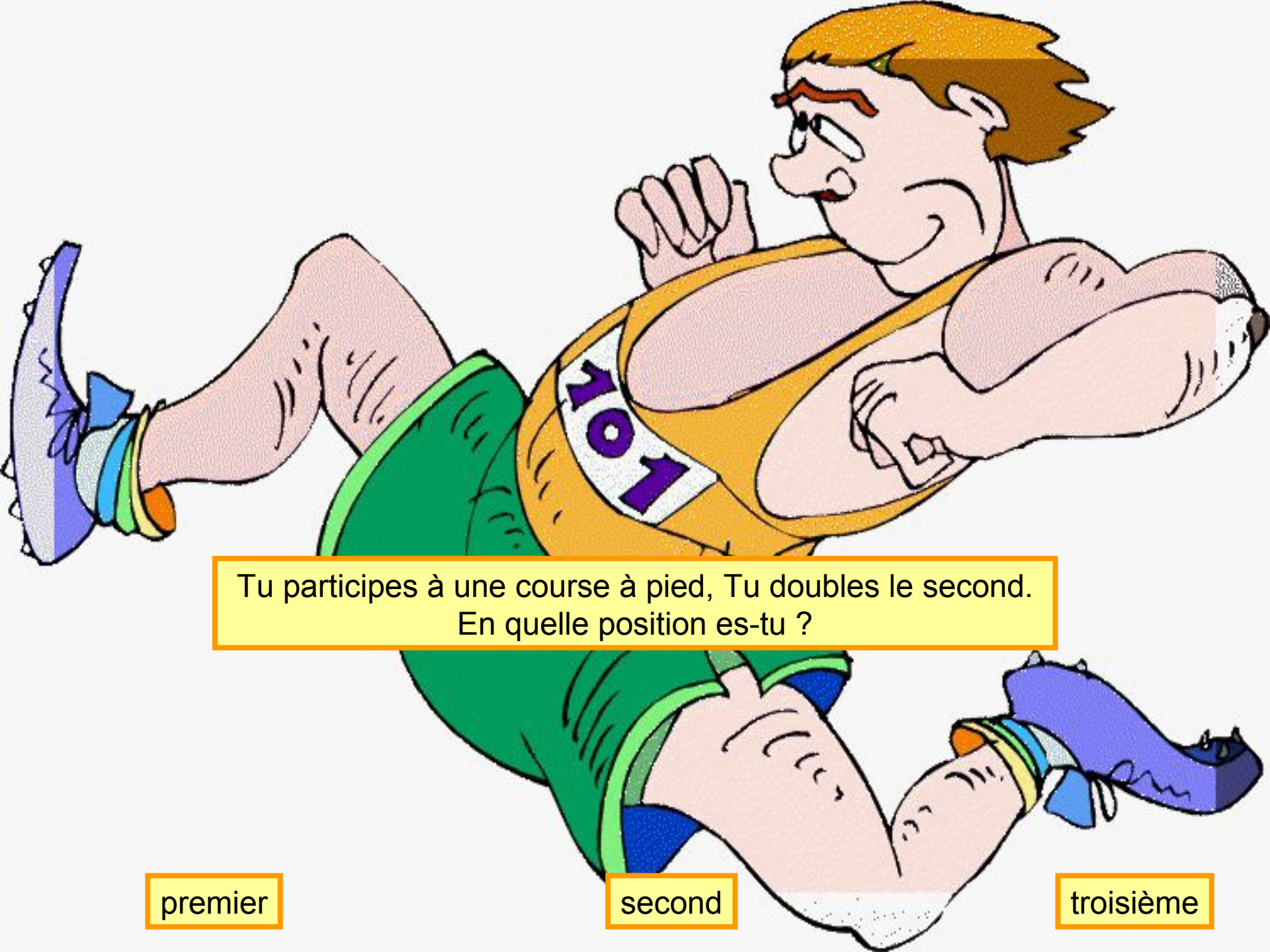

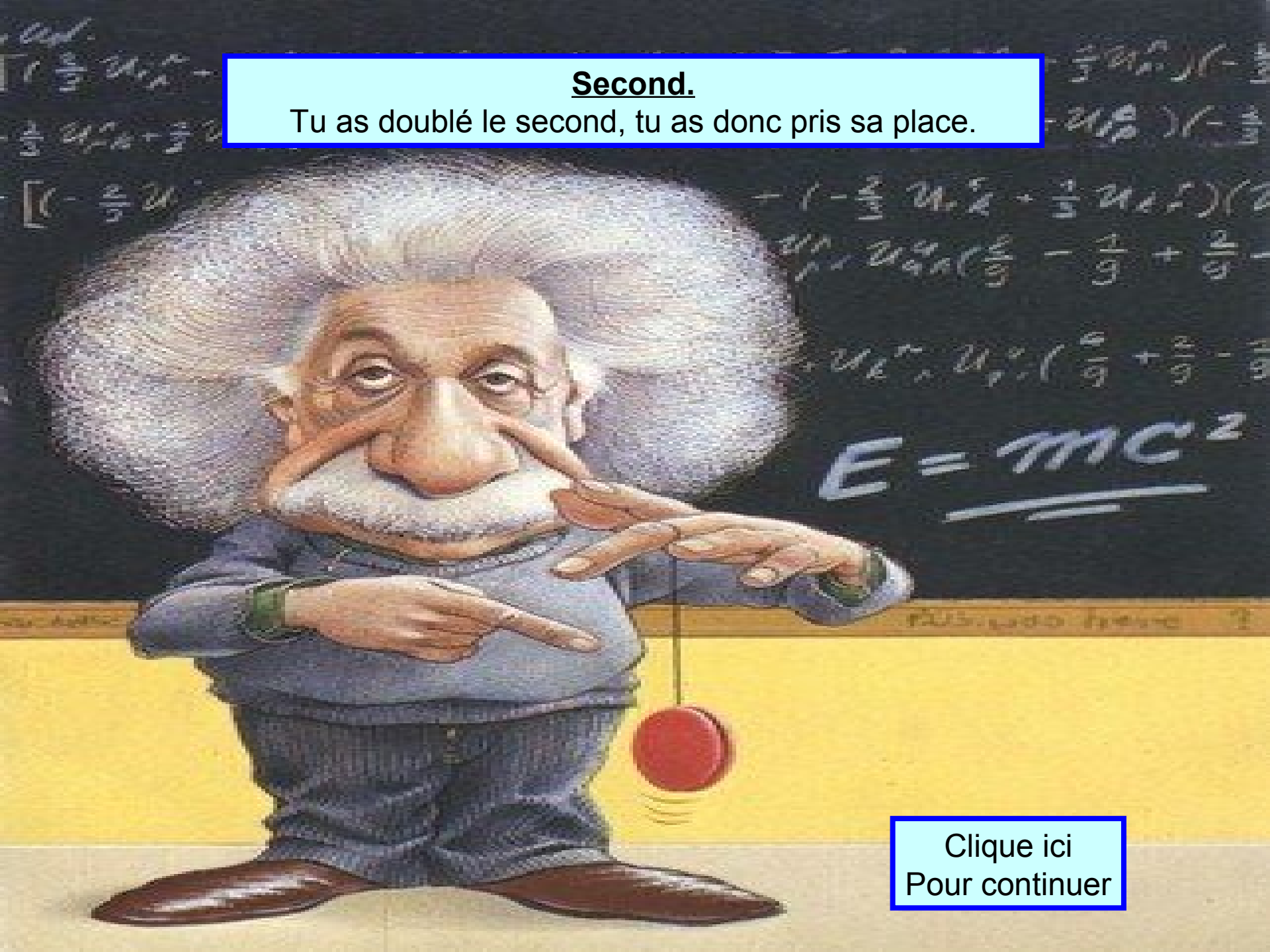

Tu participes à une course à pied, Tu doubles le second.
En quelle position es-tu ?

premier

second

troisième

Second.

Tu as doublé le second, tu as donc pris sa place.

Clique ici
Pour continuer

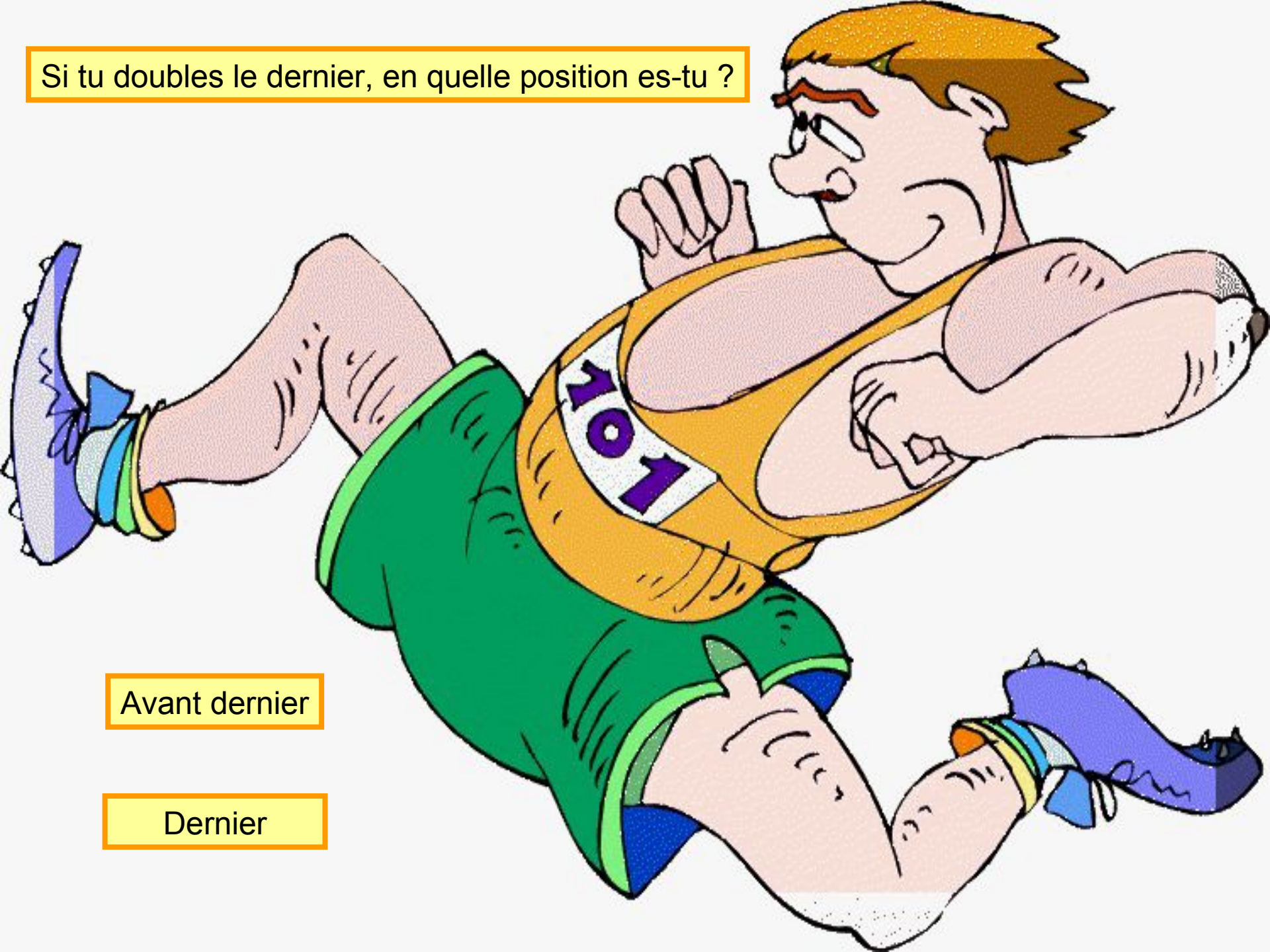

Si tu doubles le dernier, en quelle position es-tu ?

Avant dernier

Dernier

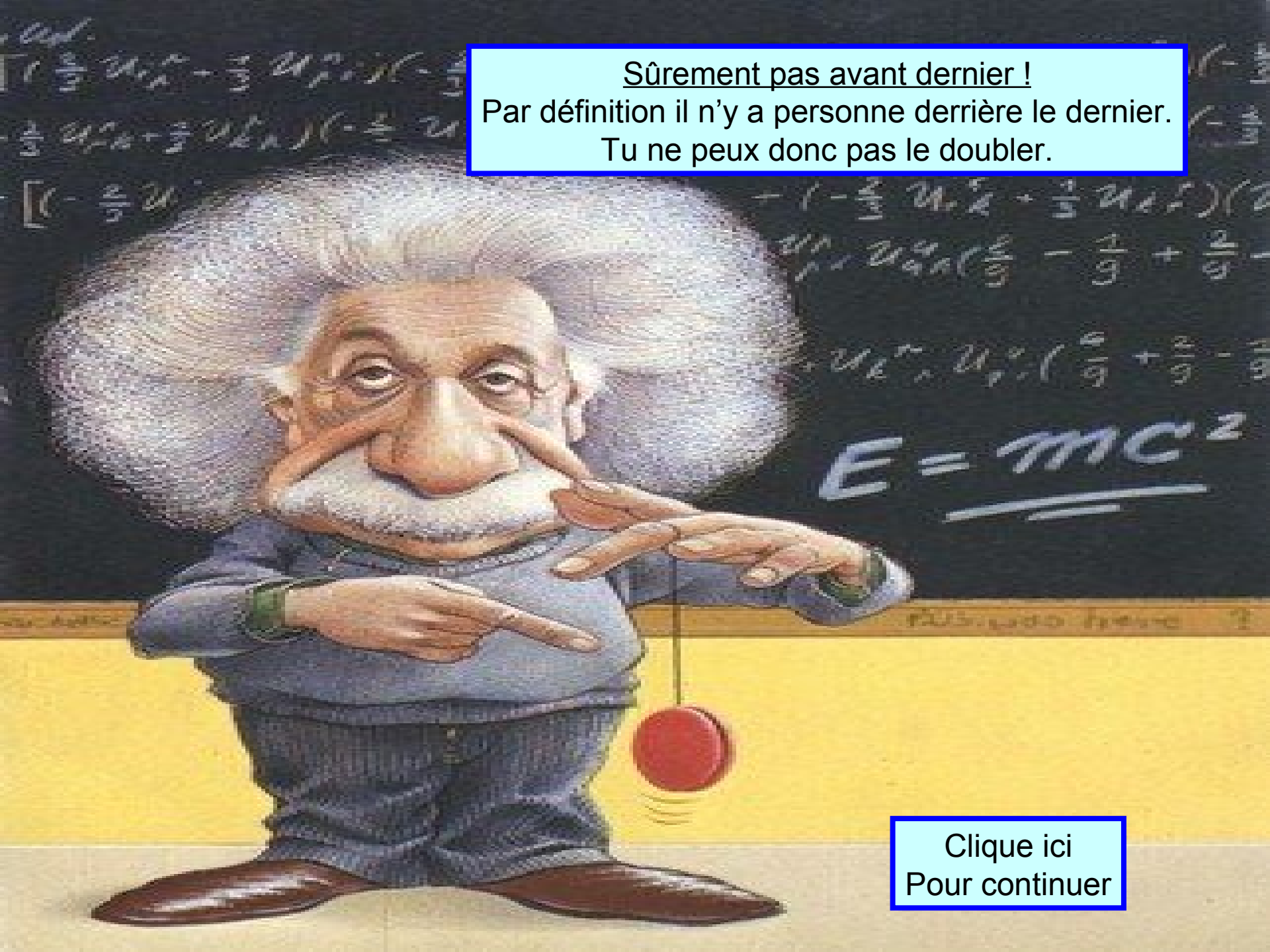

Sûrement pas avant dernier !
Par définition il n'y a personne derrière le dernier.
Tu ne peux donc pas le doubler.

Clique ici
Pour continuer

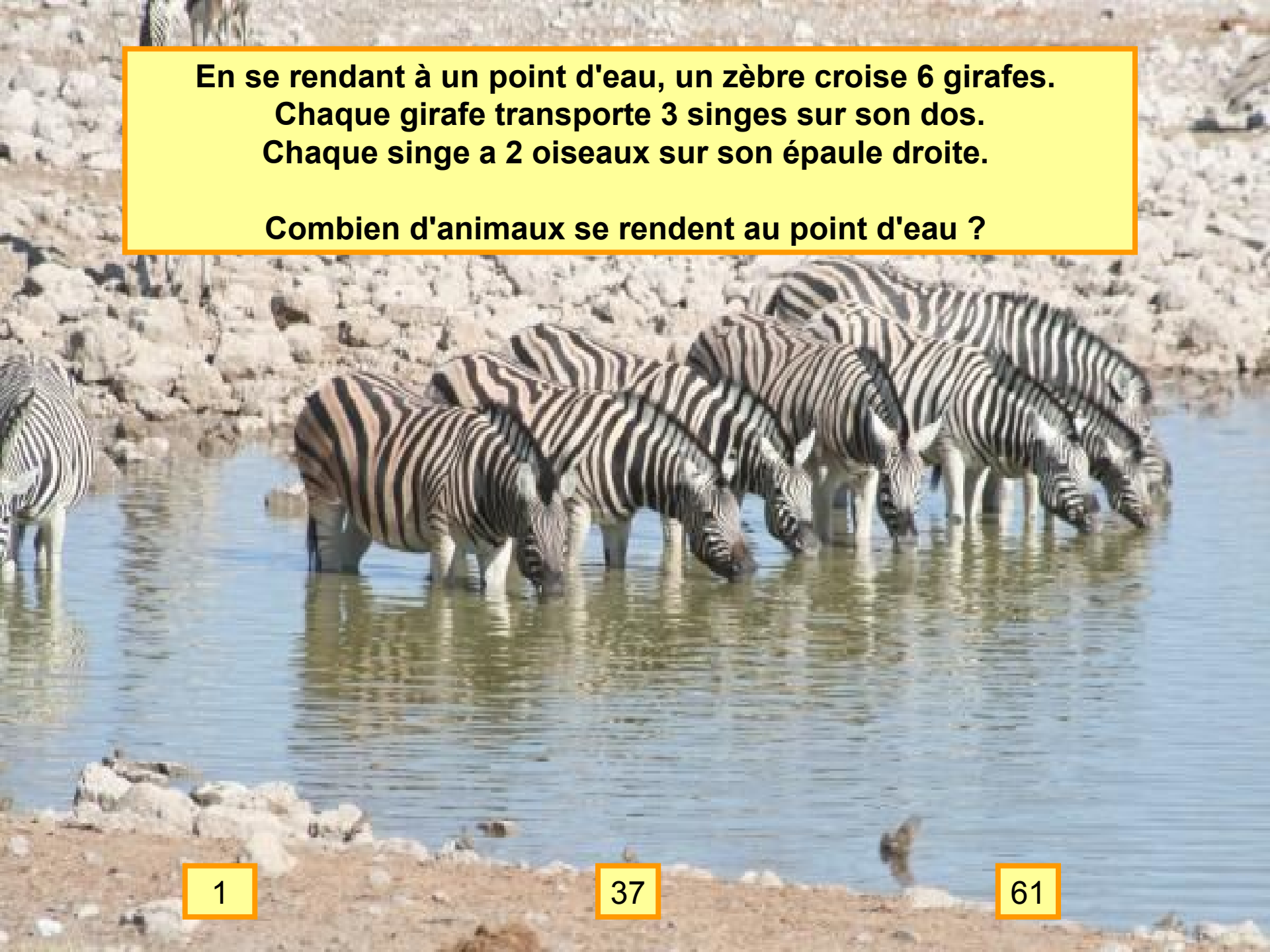

En se rendant à un point d'eau, un zèbre croise 6 girafes.
Chaque girafe transporte 3 singes sur son dos.
Chaque singe a 2 oiseaux sur son épaule droite.

Combien d'animaux se rendent au point d'eau ?

1

37

61

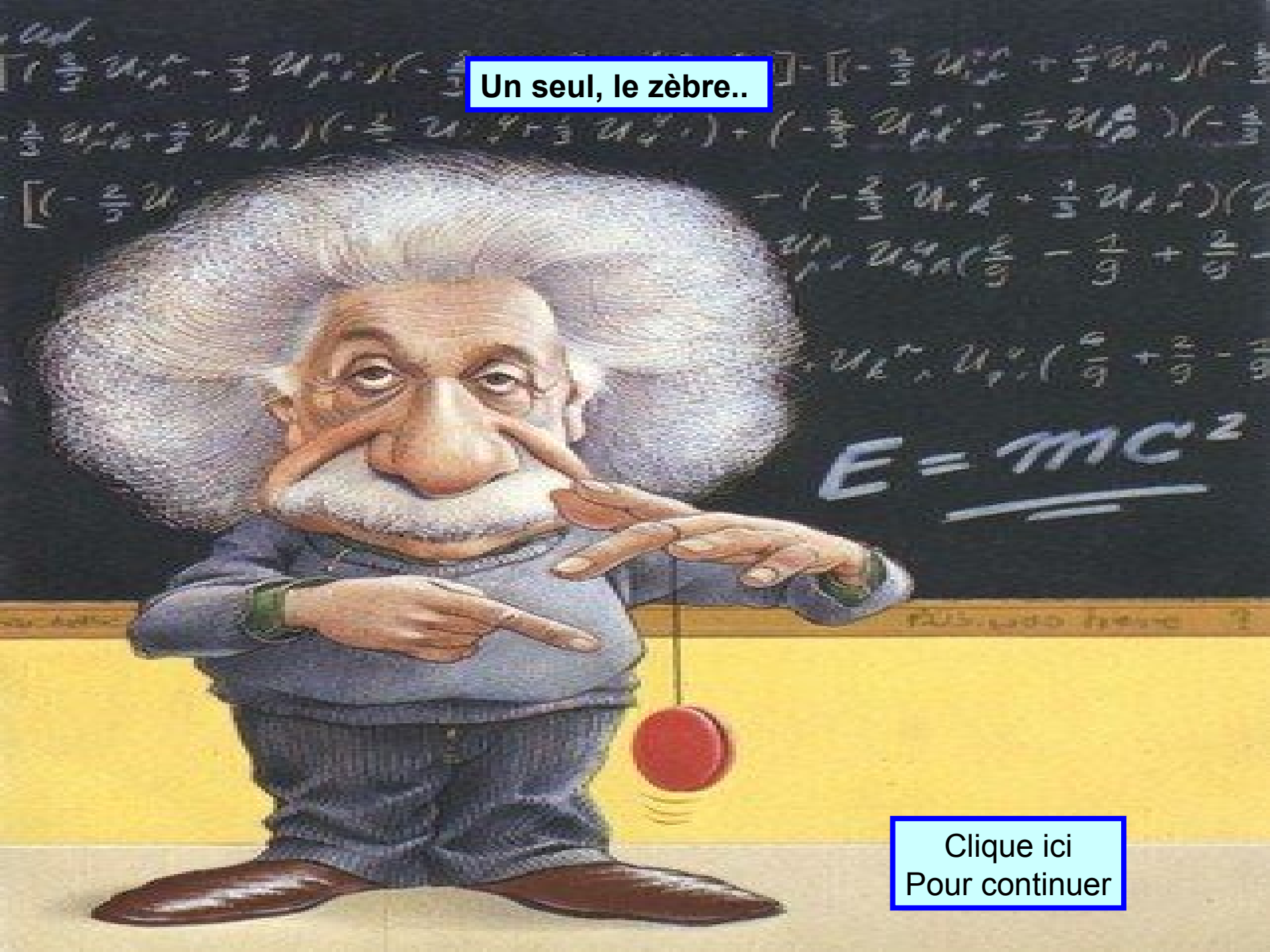
Un seul, le zèbre..
E = mc²
Clique ici
Pour continuer

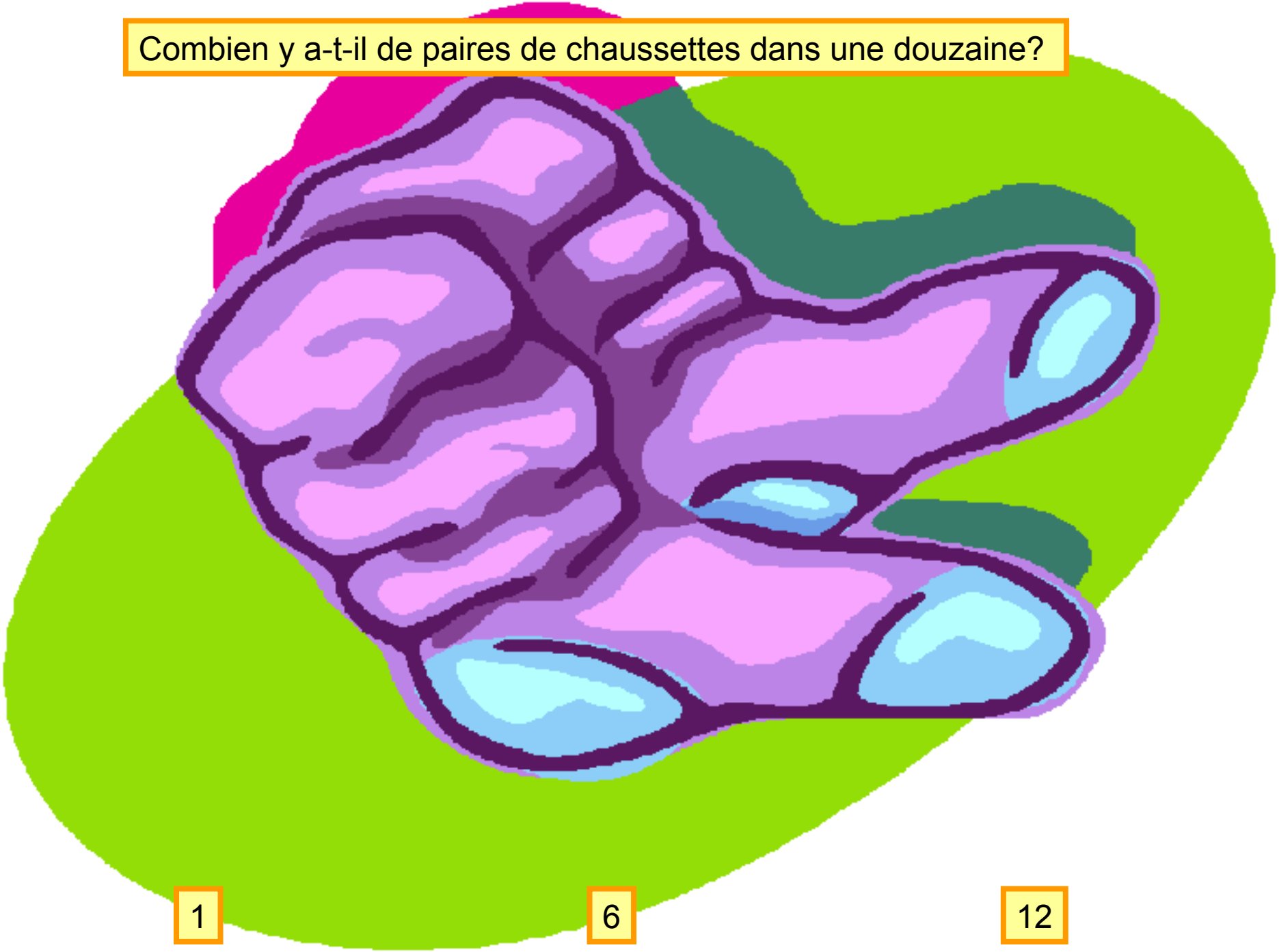

Combien y a-t-il de paires de chaussettes dans une douzaine?

1

6

12

12, car pour les chaussettes, les œufs ou tout autre chose, 1 douzaine c’est toujours 12.

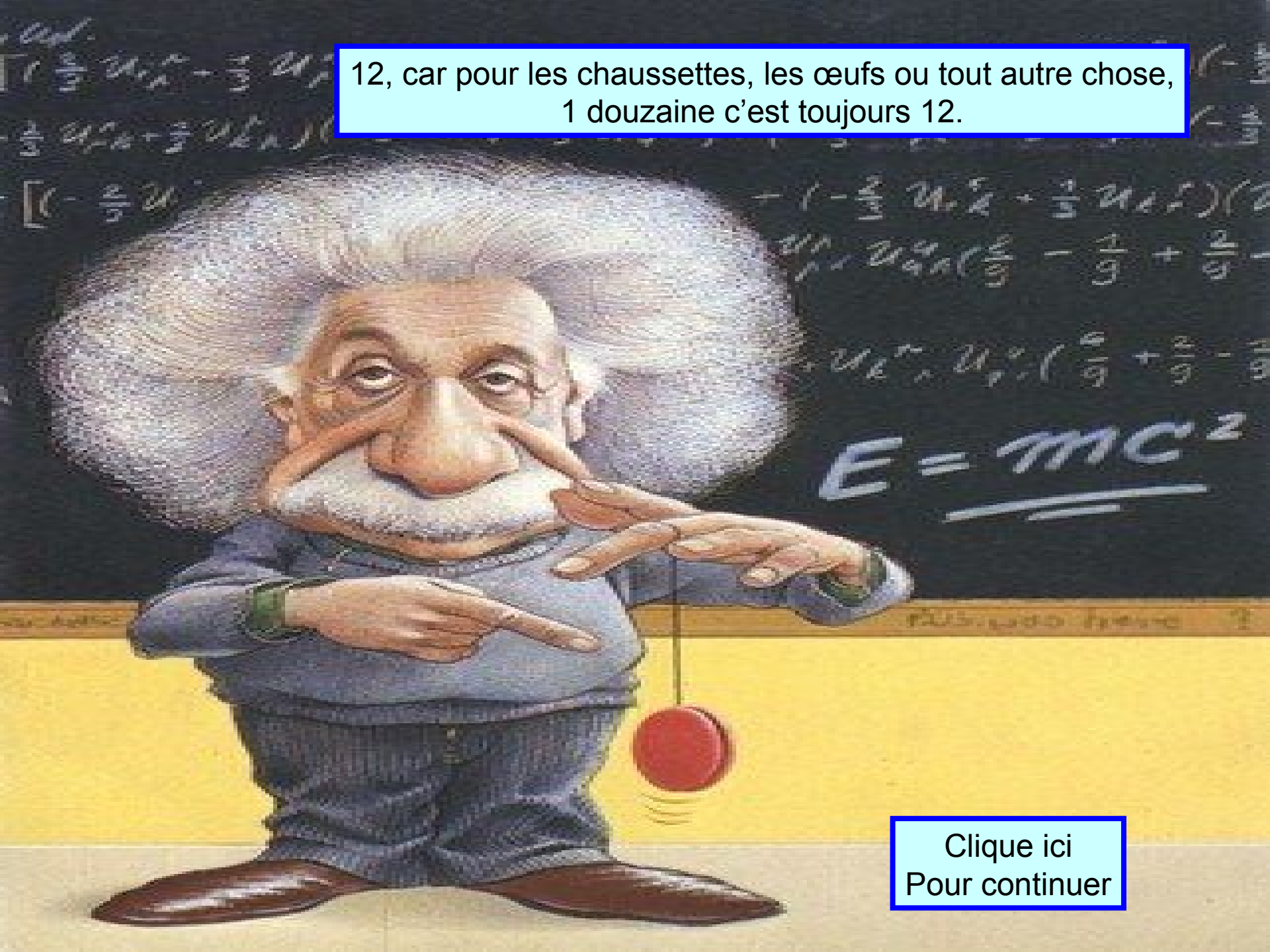

Clique ici
Pour continuer

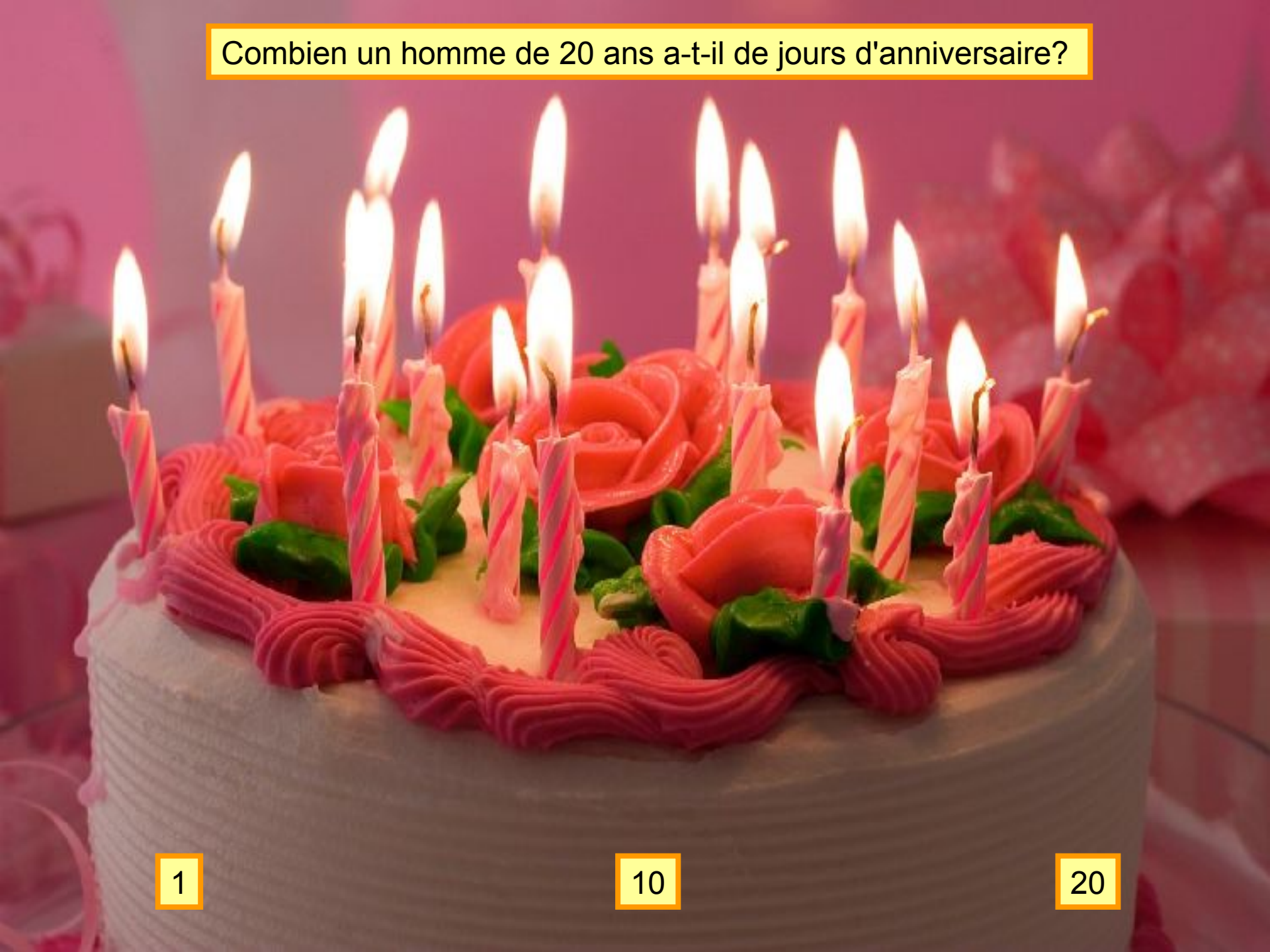
Combien un homme de 20 ans a-t-il de jours d'anniversaire?
1
10
20

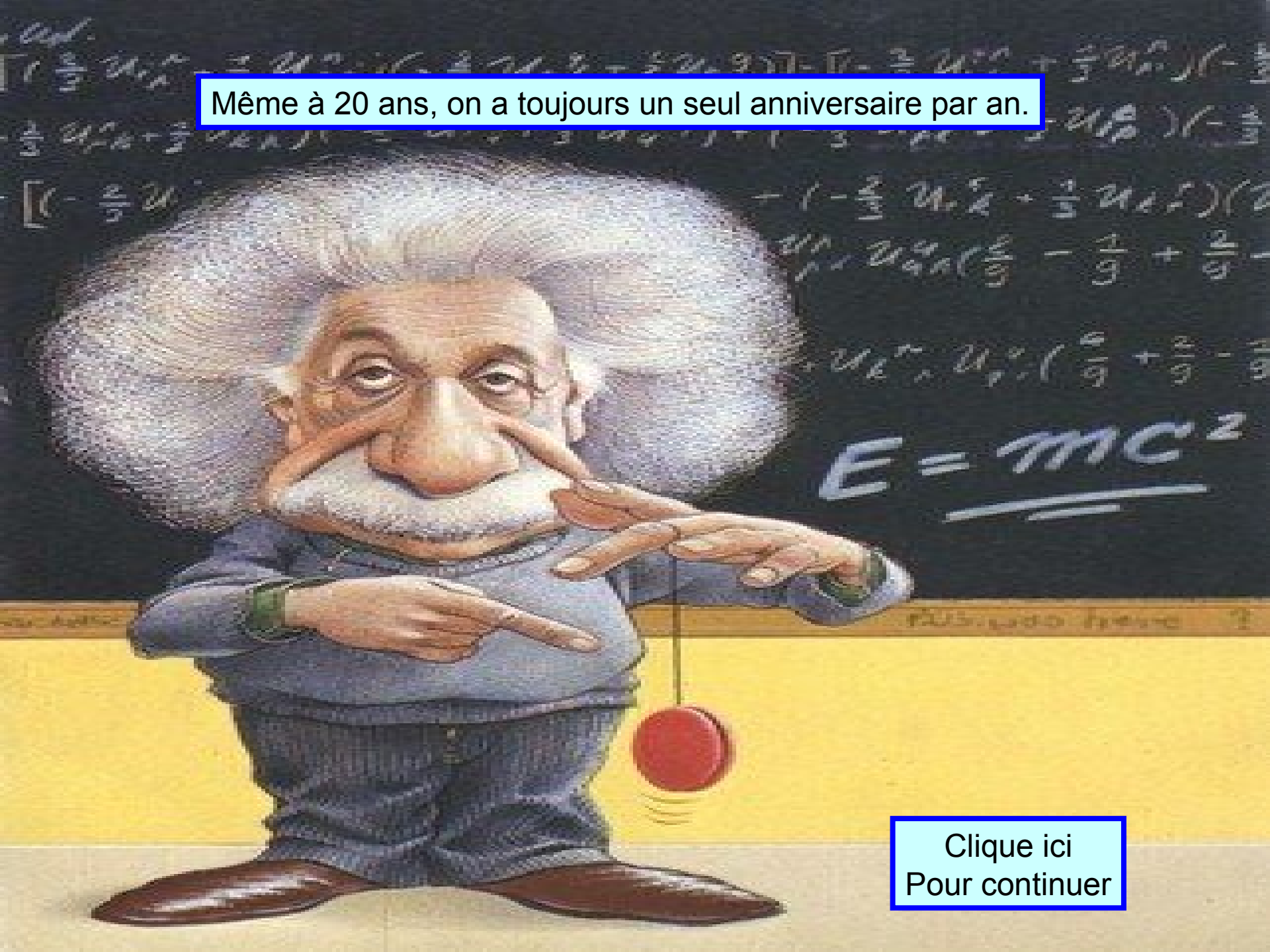
Même à 20 ans, on a toujours un seul anniversaire par an.
E = mc²
Clique ici
Pour continuer

D’autres sur:

Diaporamas-a-la-con.com

Le site des meilleurs diaporamas humoristiques

[Attention le passage du pointeur de souris dans ce cadre déclenche un lien vers le site]

Amicales salutations de

JO ☺

Clique ici
Pour finir